113 Assemblage de solides

Objectifs :
- manipuler et décrire des assemblages de solides ;
- aborder la notion de point de vue.

CALCUL MENTAL
Dire un nombre à deux chiffres.
Écrire le complément à la dizaine supérieure.

....

1 Les trois enfants regardent l'assemblage. Ils ne voient pas la même chose. Que voient-ils ? **Écris** le prénom qui convient.

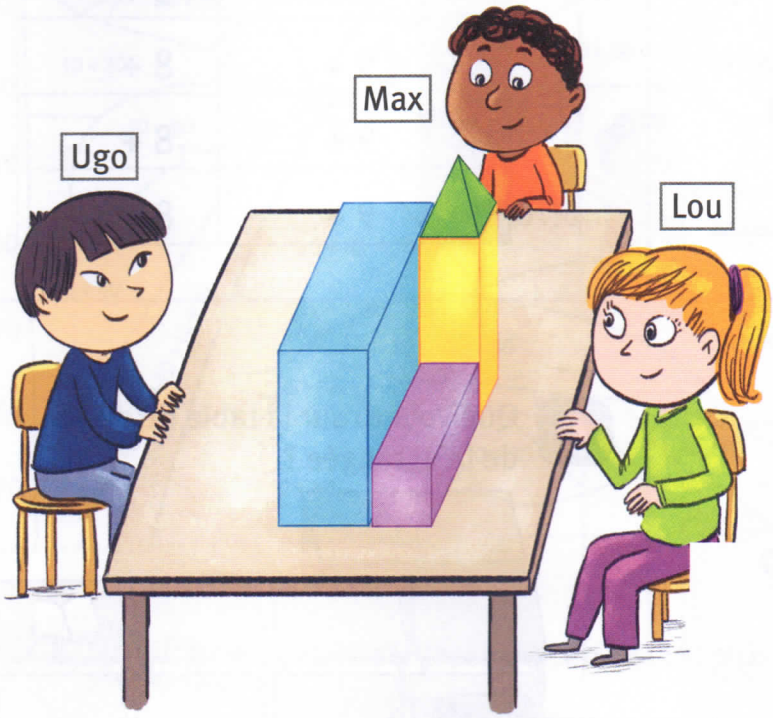

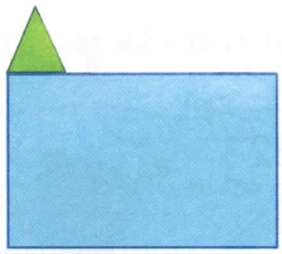

.....

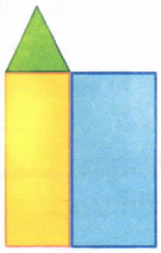

.....

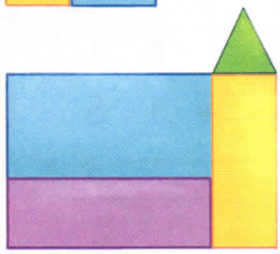

.....

2

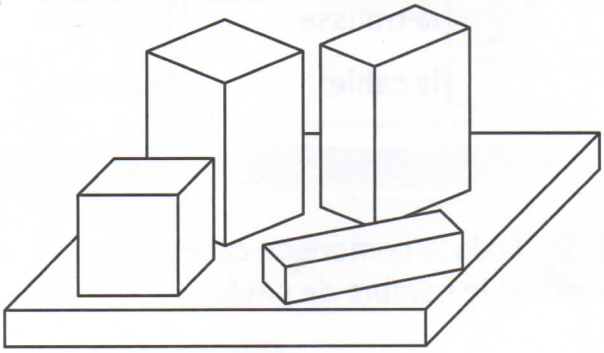

✱ **Colorie** le pavé droit qui est derrière le cube.

3

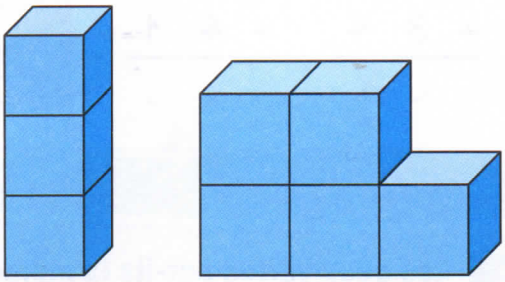

✱ **Écris** le nombre de cubes.

....

4

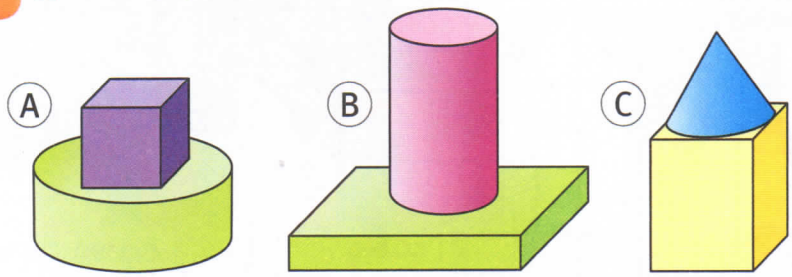

✱✱ **Qui suis-je ?**

Je suis formé d'un pavé droit et d'un cylindre.

Je suis l'assemblage .....