⚠ DE PREFERENCE, SUR UNE FEUILLE BLANCHE MARDI

Prénom : ..... Date : .....

GÉOMÉTRIE

GÉOMÉTRIE

Reproduction de figure : le damier (01)

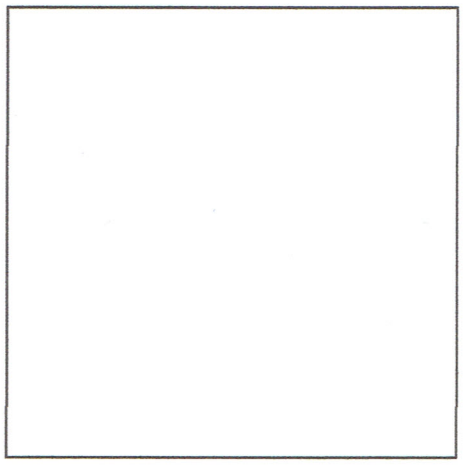

- **Suis le programme de construction et reproduis cette figure :**

1.

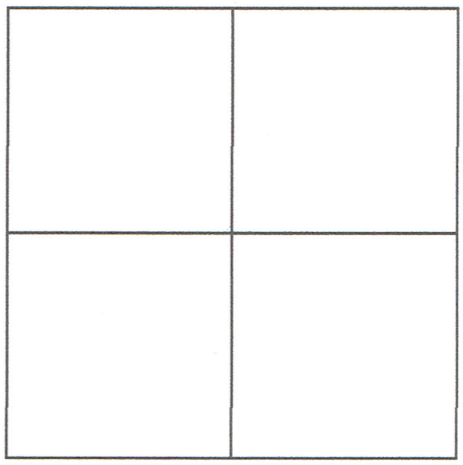

/ Trace un carré de 16 cm de côté.

2.

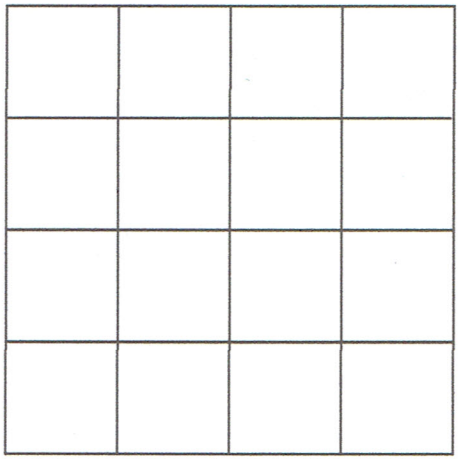

/ Partage le carré en 4 en traçant ses 2 médianes.

3.

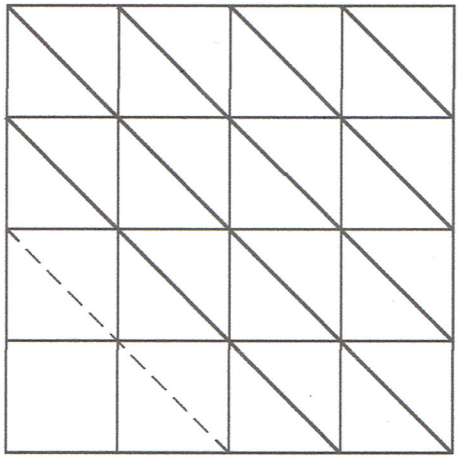

/ Repartage en 4 les 4 carrés en traçant les 4 médianes.

4.

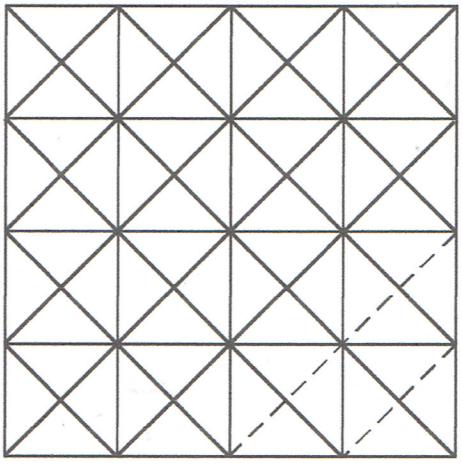

/ Trace toutes les diagonales dans un sens.

5.

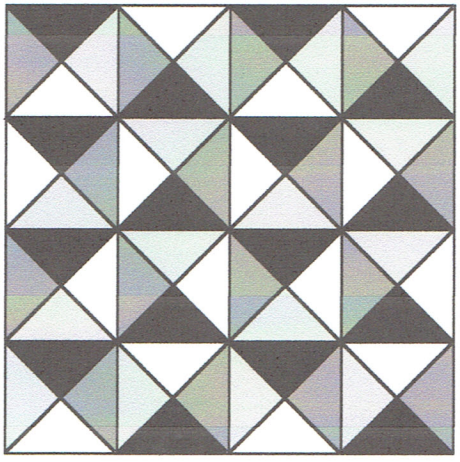

/ Trace les diagonales dans l'autre sens.

6./ Colorie.