La tarte aux pommes

Mathématiques

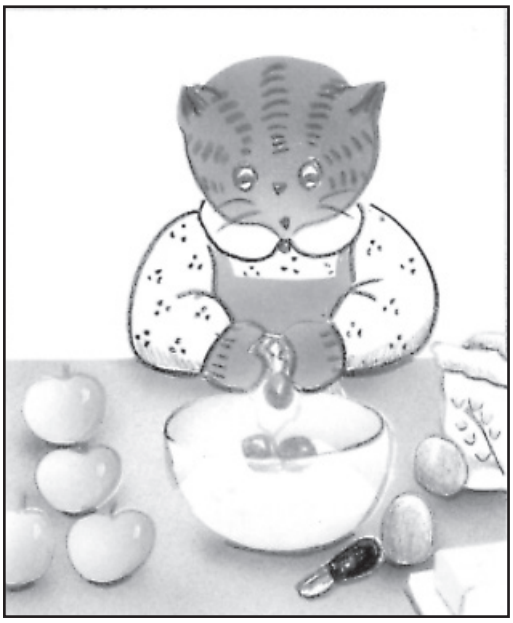

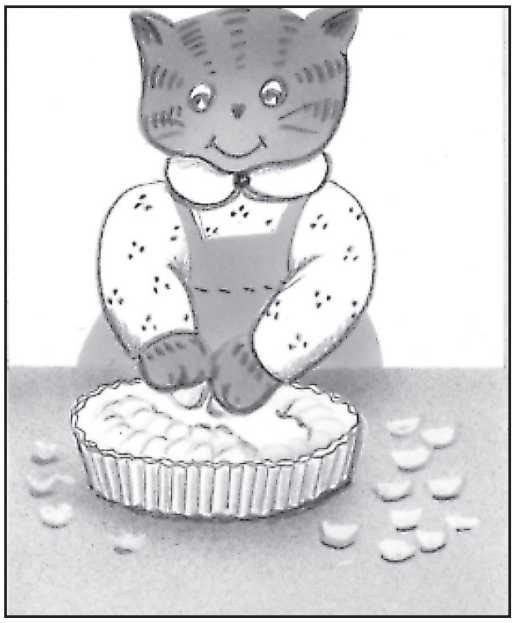

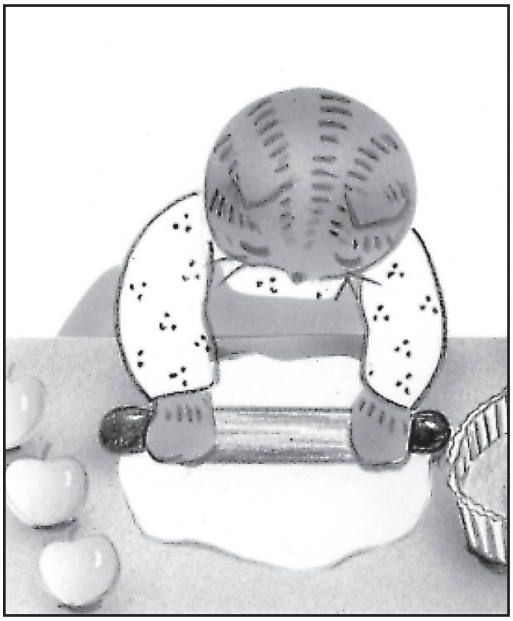

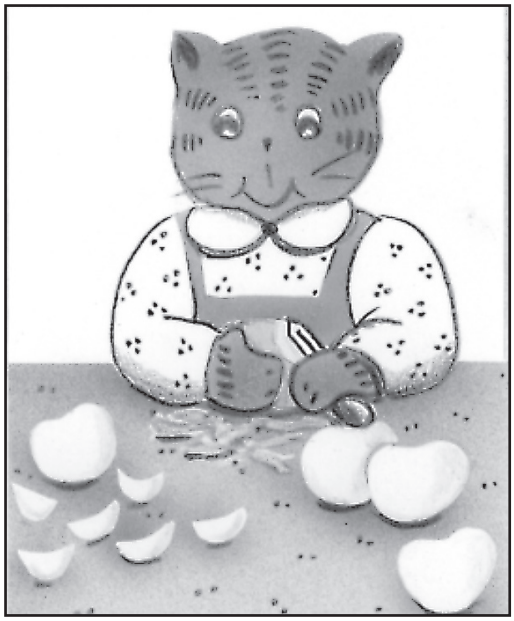

Remets les images dans l'ordre en dessinant 1 point sous la première, 2 points sous la deuxième, 3 points sous la troisième et 4 points sous la quatrième.

Objectif • Remettre une séquence en ordre.

Conseil • Dans un premier temps, demander à l'enfant de décrire ce qu'il voit sur chaque image.