Devoir 1 :

Écris les fractions en chiffres puis en lettres, comme l'exemple :

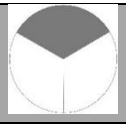	$\frac{1}{3}$	un tiers
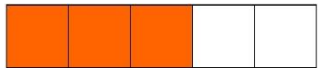		
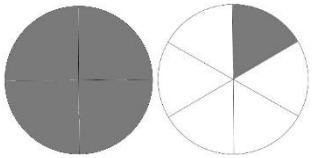		

Devoir 1 :

Écris les fractions en chiffres puis en lettres, comme l'exemple :

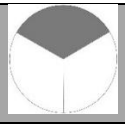	$\frac{1}{3}$	un tiers
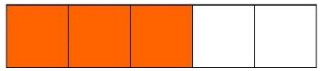		
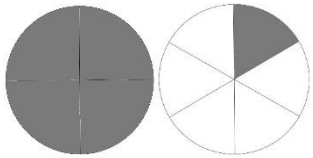		

Devoir 2 :

Écris les fractions en chiffres puis en lettres :

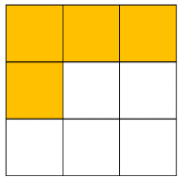		
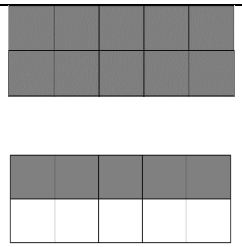		

Devoir 2 :

Écris les fractions en chiffres puis en lettres :

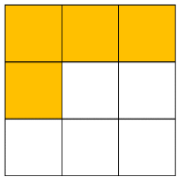		
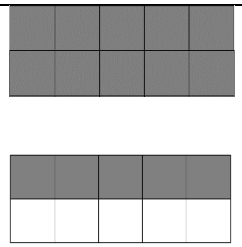		