Géométrie CM1

Date

Prénom

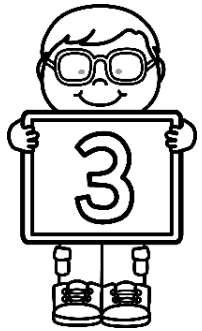

1.

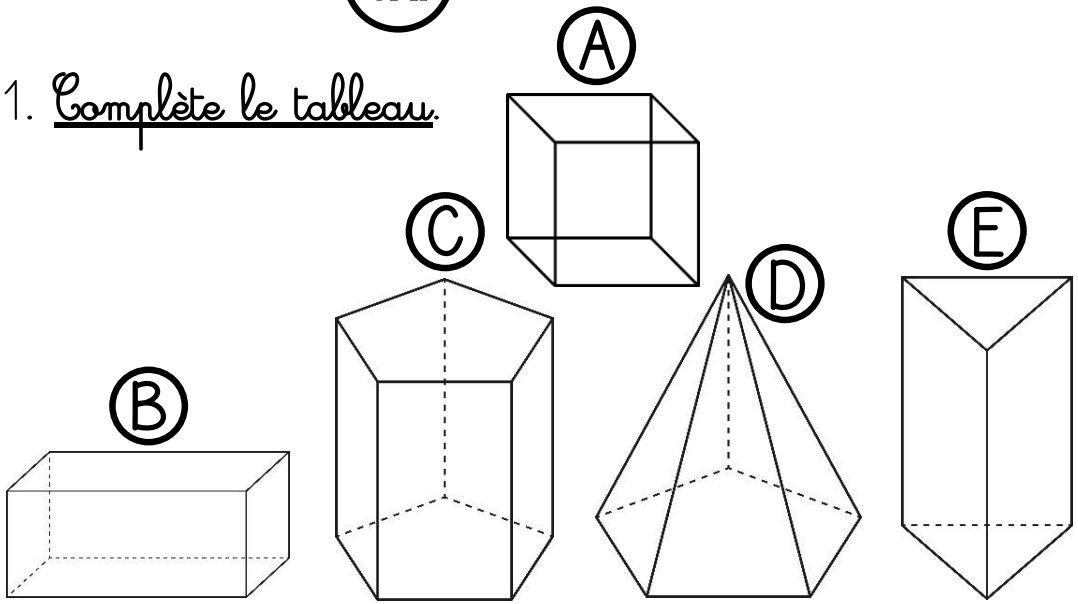

Complète le tableau.

	Nombre de faces	Nombre d'arêtes	Nombre de sommets	Nom du polyèdre
A				
B				
C				
D				
E				

2.

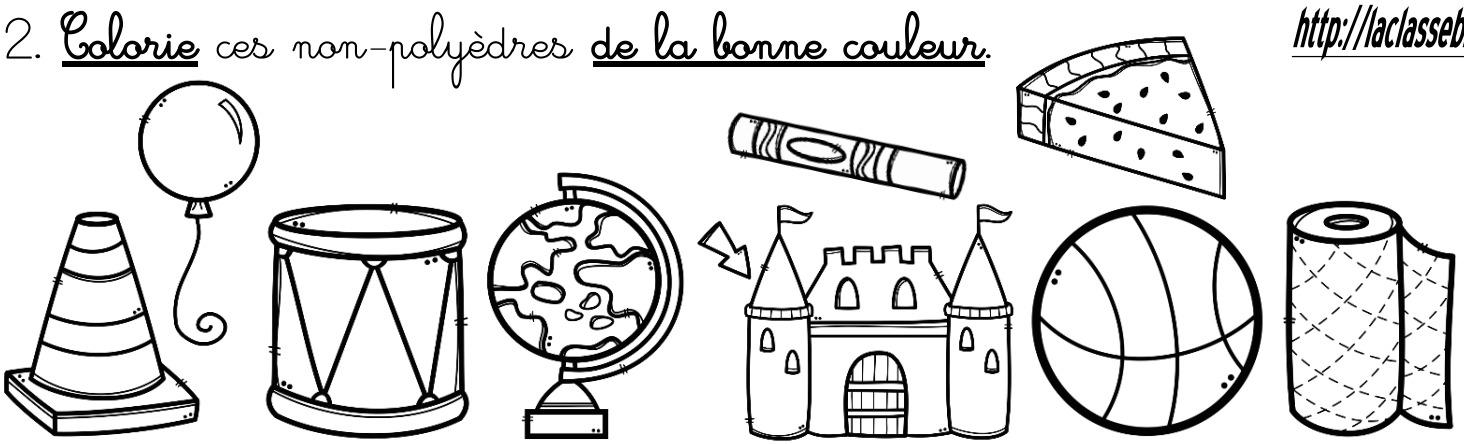

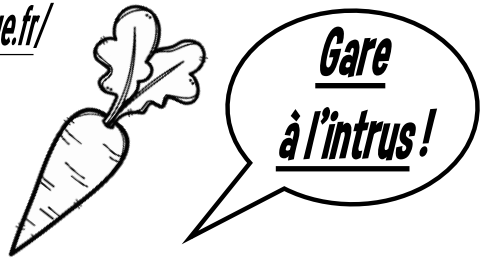

Colorie ces non-polyèdres de la bonne couleur.

http://laclassebleue.fr/

cône	boule	cylindre
ROSE	VIOLET	ORANGE

3. Je suis un solide droit. J'ai 6 faces qui sont carrées ou rectangulaires. J'ai 8 sommets et 12 arêtes. Qui suis-je ?

Géométrie/Leeeolldee