Dessine sous chaque image les sommes demandées en utilisant le moins de billets et de pièces possible :

65 euros	*349 euros*	*4 euros*	*99 euros*
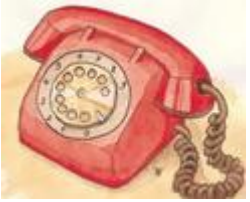	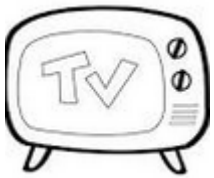	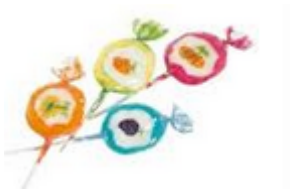	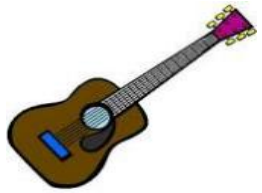

Complète et écris le nom de l'enfant qui a le plus d'argent :

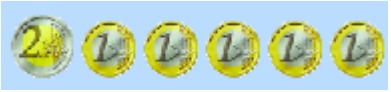

Anthony a …

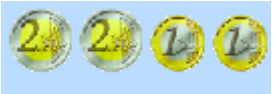

Willy a …

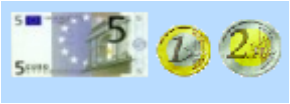

Antoine a …

Nom de l'enfant qui a le plus d'argent:

Problème :

Aurélie achète une poupée à 19 € et des bonbons à 7 €. Combien paie-t-elle en tout ?

Fiche A

Entoure les pièces pour payer chaque chose :

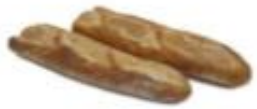 2€ et 90 centimes	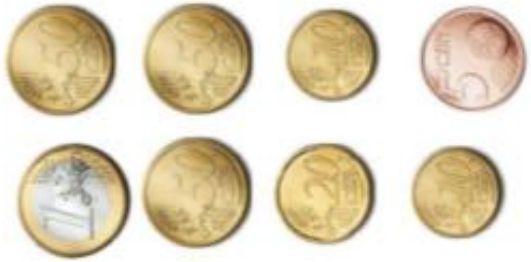
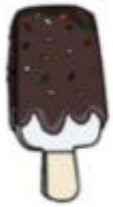 3€ et 70 centimes	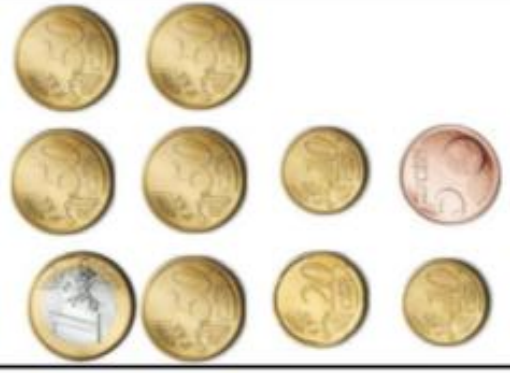
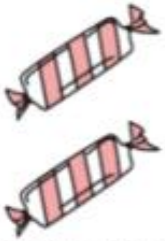 1€ et 65 centimes	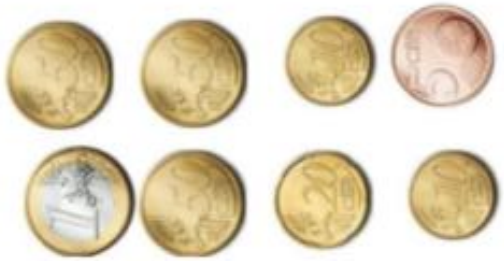

Fiche B

Entoure les pièces pour payer chaque chose :

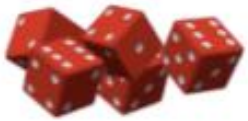 2€ et 85 centimes	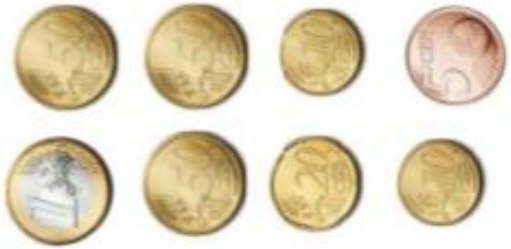
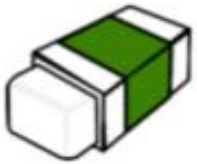 3€ et 25 centimes	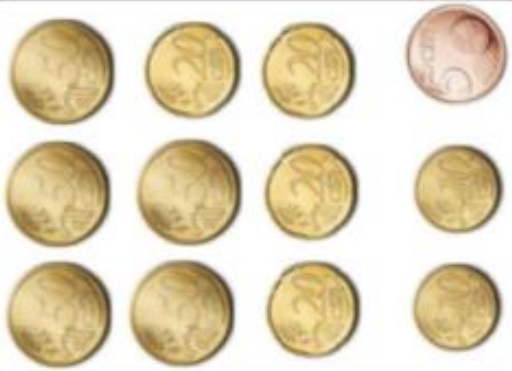
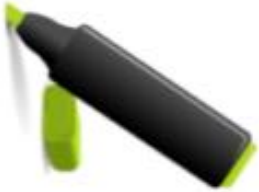 2€ et 45 centimes	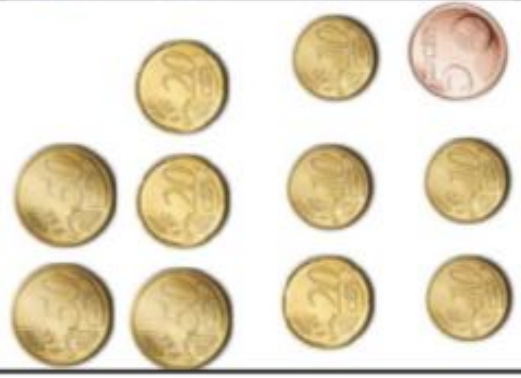